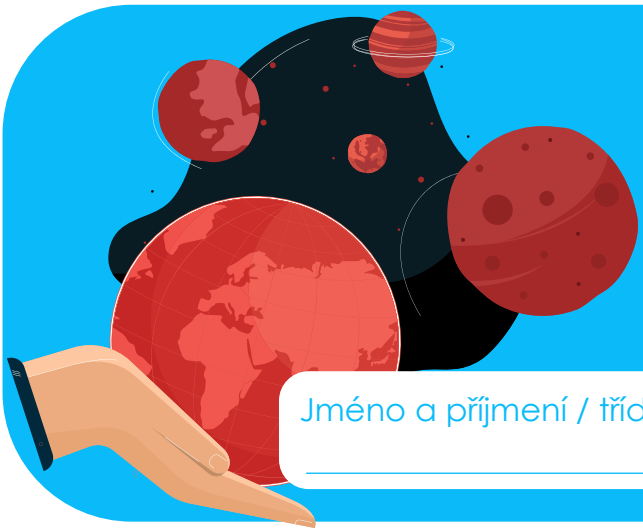

PLANETY V HRSTI

PRACOVNÍ LISTY

Jméno a příjmení / třída: _____

_____

ÚKOL 1. Doplň křížovku podle obrázků.

1.
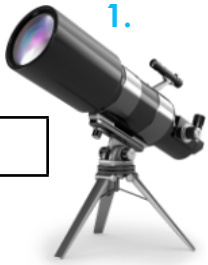

2.
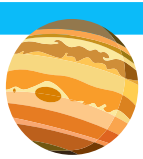

3.
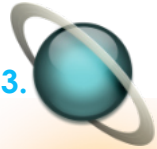

4.
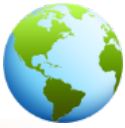

5.
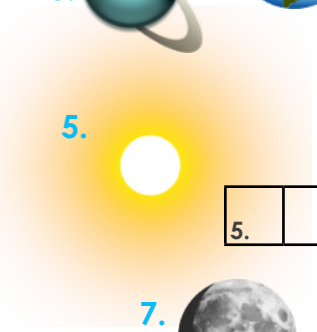

6.
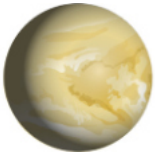

7.
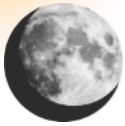

8.
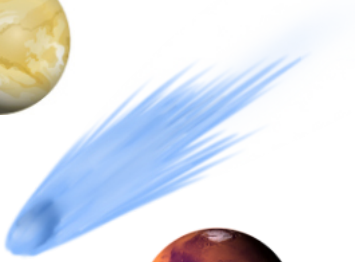

9.
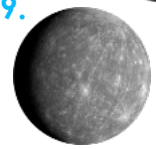

10.
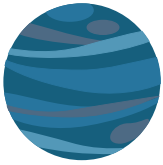

11.
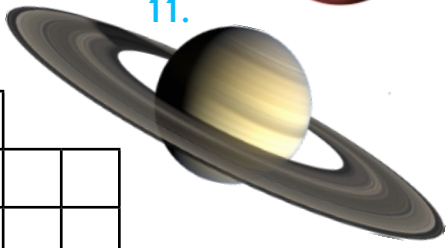

12.

13.
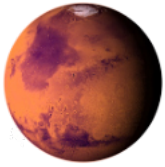

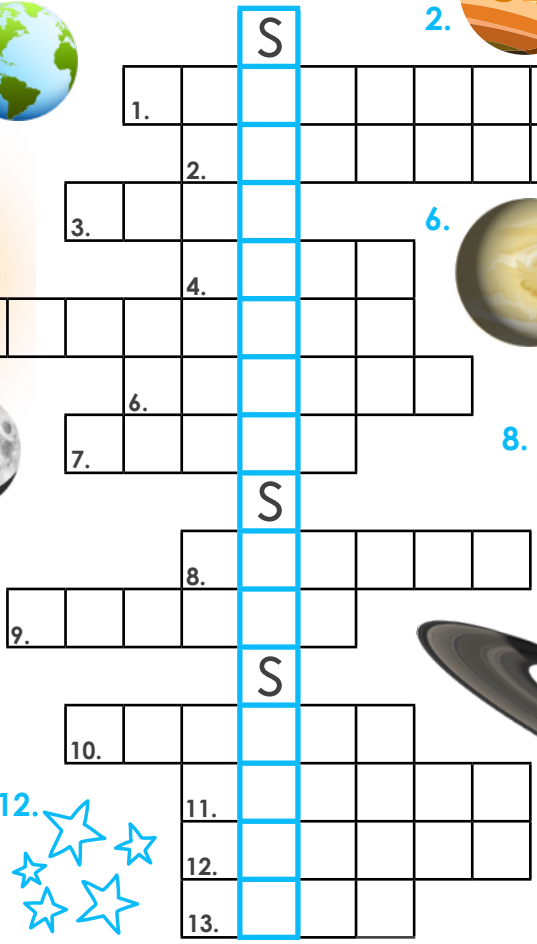

planetum

ÚKOL 2. **Napiš k planetám názvy a vybarvi je:**

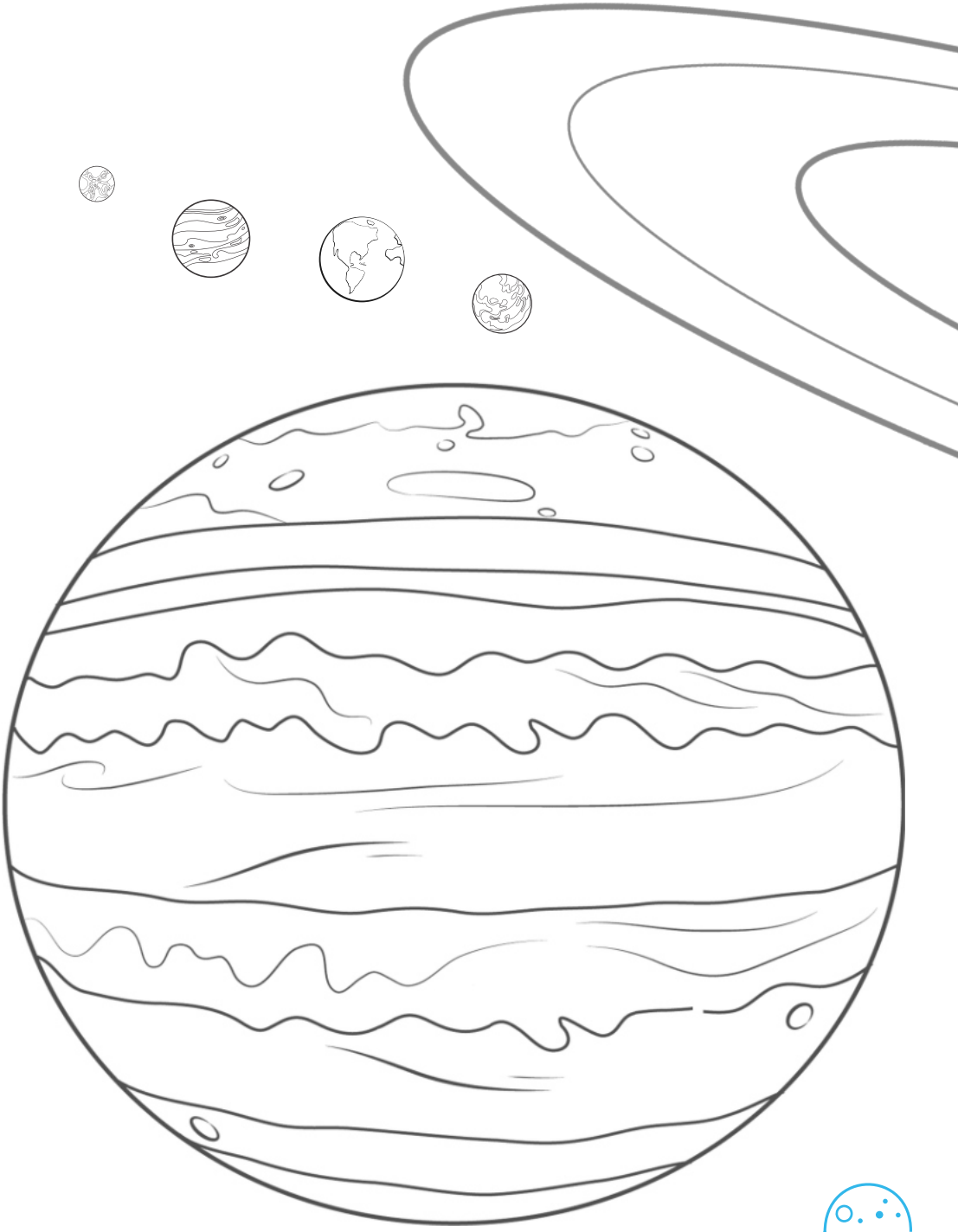

planetum

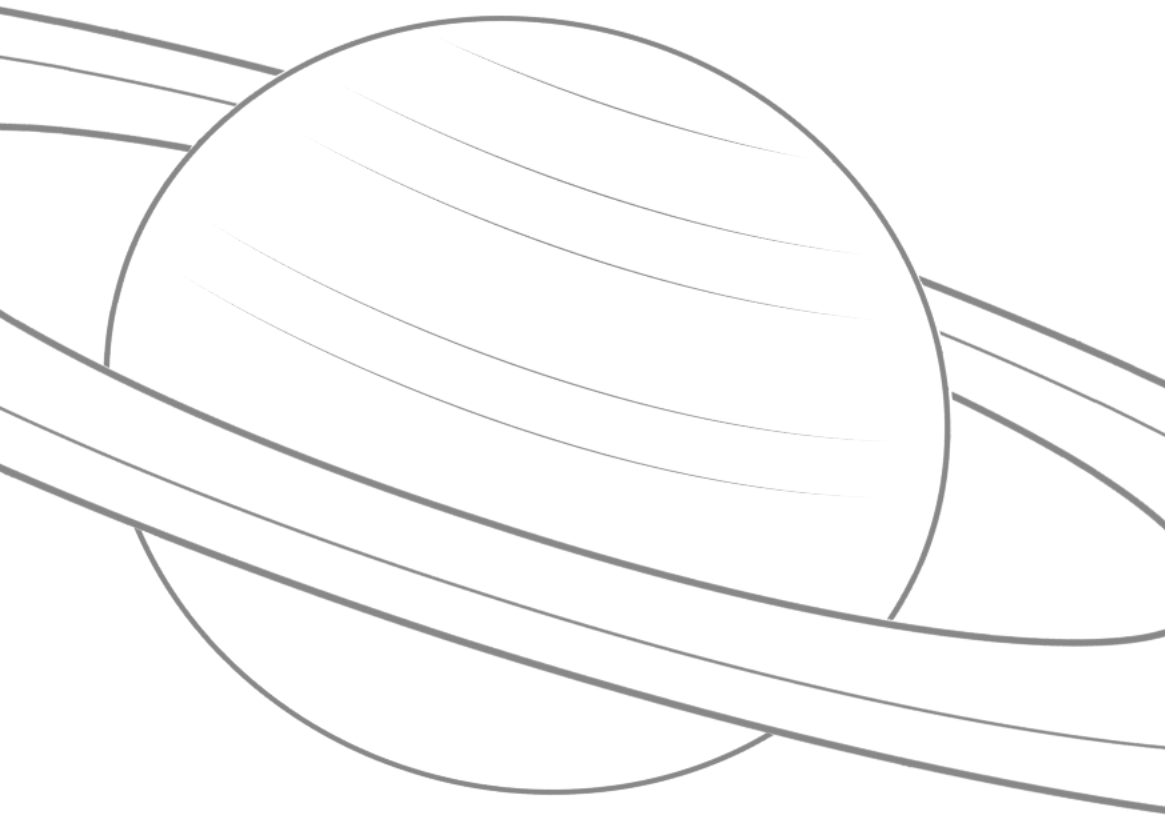

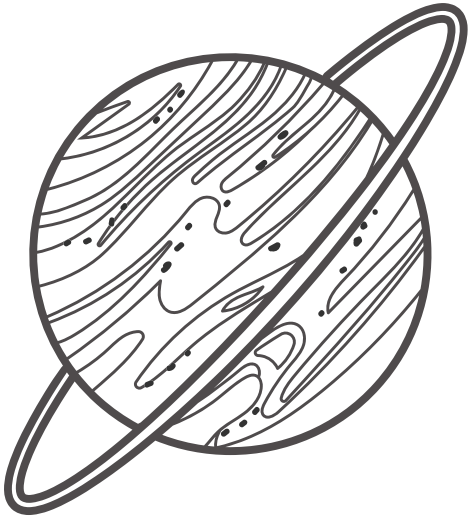

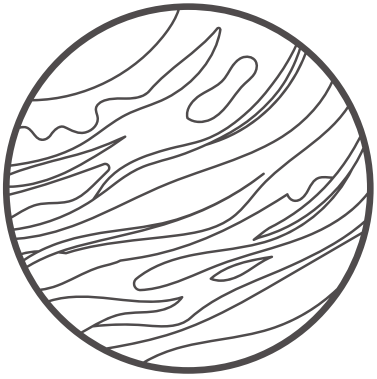

ÚKOL 3. Spoj každou planetu s její vlastností nebo zajímavostí:

Merkur	je na ní život
Venuše	je největší
Země	je na ní nejvyšší teplota
Mars	první planeta objevená dalekohledem
Jupiter	je nejblíže ke Slunci
Saturn	vane tam nejrychlejší vítr
Uran	možná ji brzy navštíví lidé
Neptun	má nápadnou soustavu prstenců

ÚKOL 4. Z vesmírných objektů zakroužkuj ty, které najdeme ve Sluneční soustavě.

planeta	trpasličí planeta	planetka
galaxie	kometa	hvězda
černá díra	hvězdokupa	mlhovina

ÚKOL 5. Ke kterým planetám Sluneční soustavy se již vydali astronauti?

a) k Merkuru a Marsu

b) k Venuši a Jupiteru

c) ke všem

d) k žádné

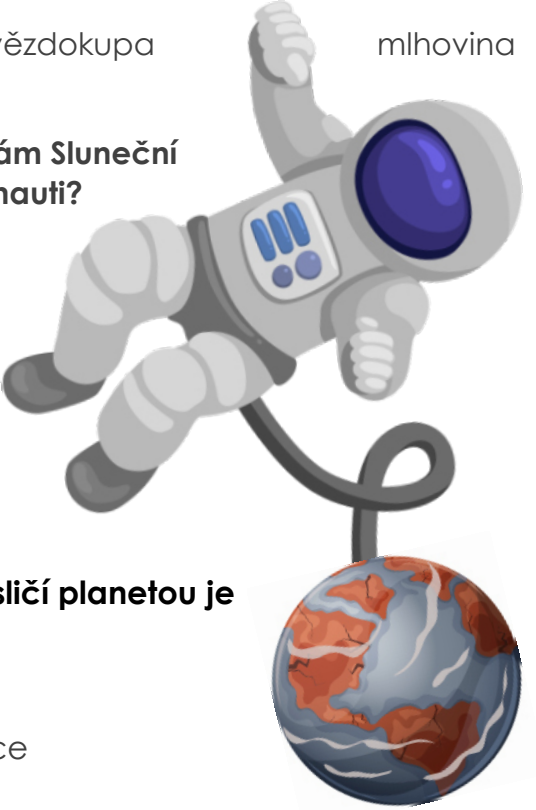

ÚKOL 6. Nejznámější trpasličí planetou je

a) Merkur

b) Neptun

c) Pluto

d) Slunce